Hvilke kort gemmer sig?

Til hver opgave har du alle 10 cifre. Nogle er allerede brugt.

De kort, som er vendt med bagsiden opad, skal skiftes ud med cifre, som ikke er med i opgaven endnu.

1.

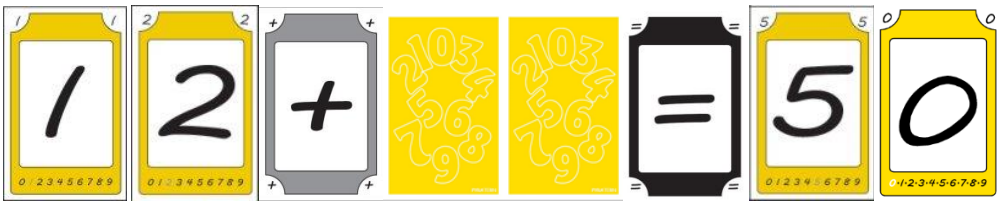

2.

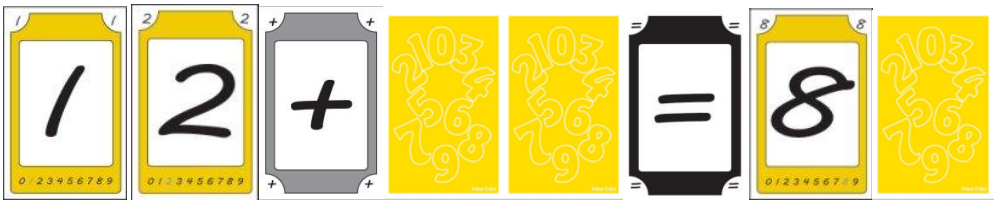

3.

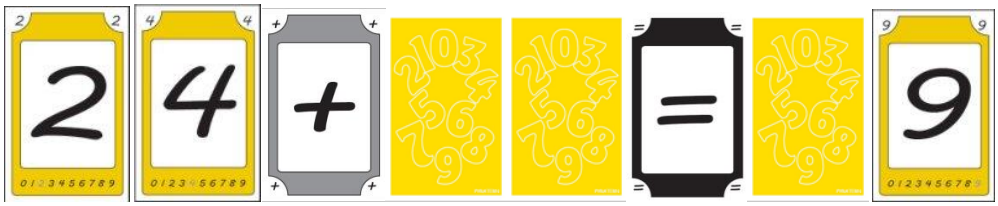

4.

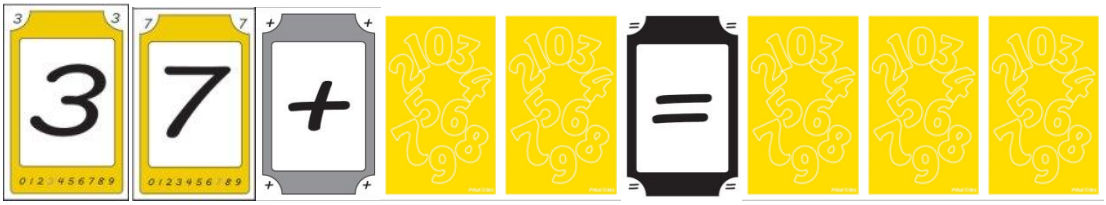

5.

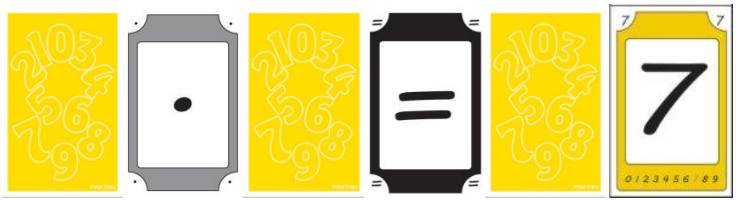

6.

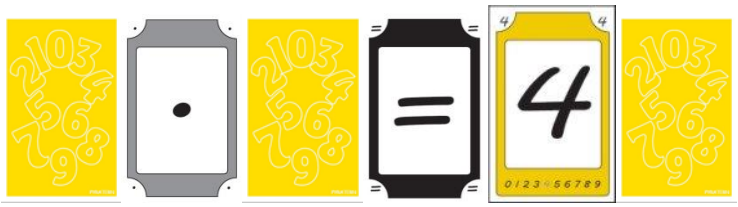

7.

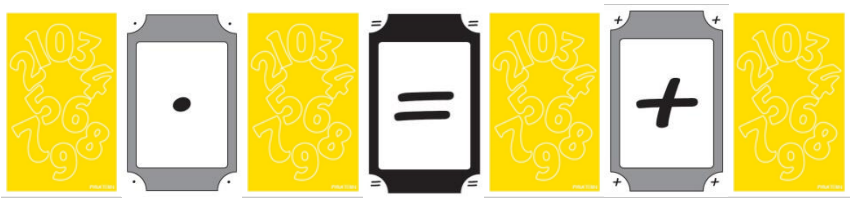

8.

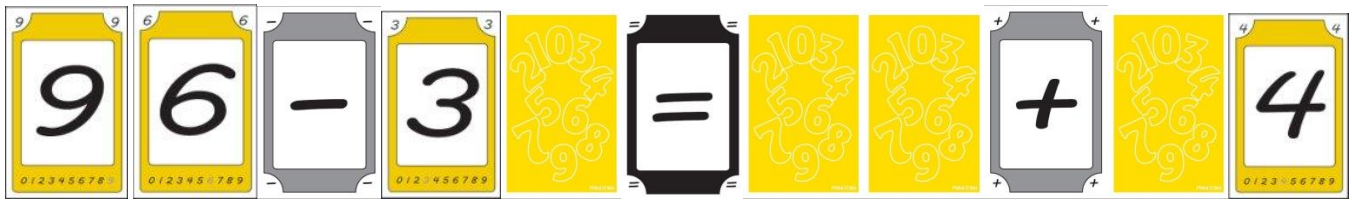

9.

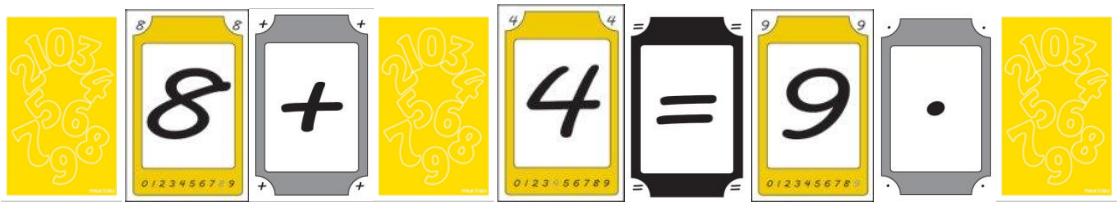

10.

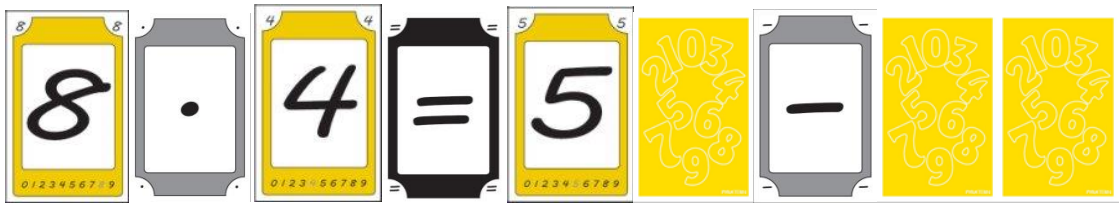

11.

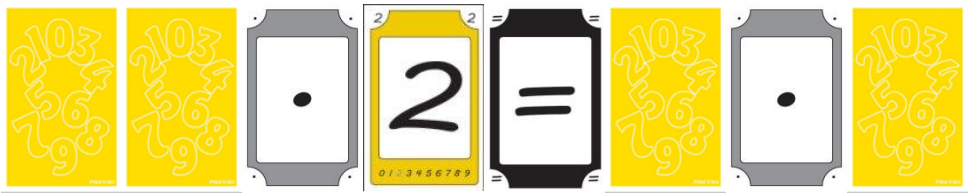

12.

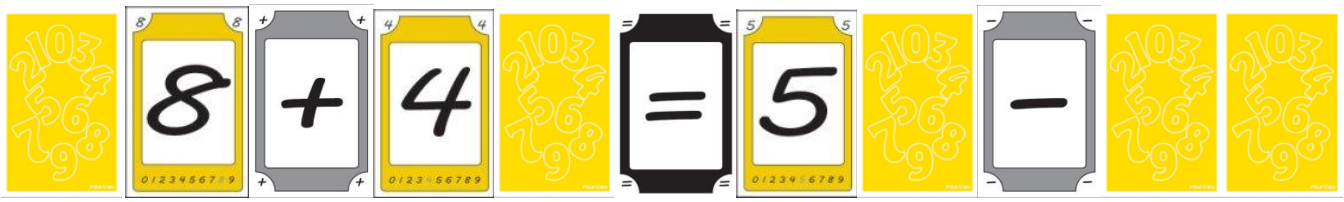

13.

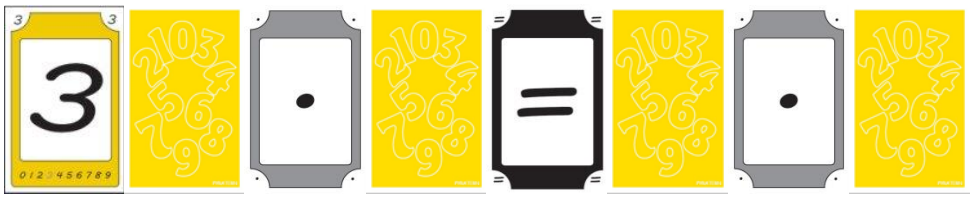

14.

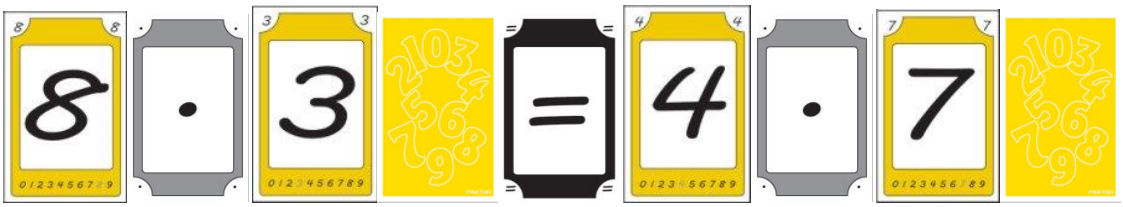

15.

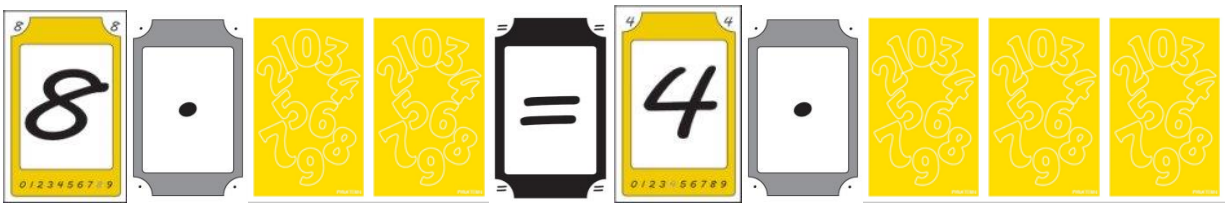

16.

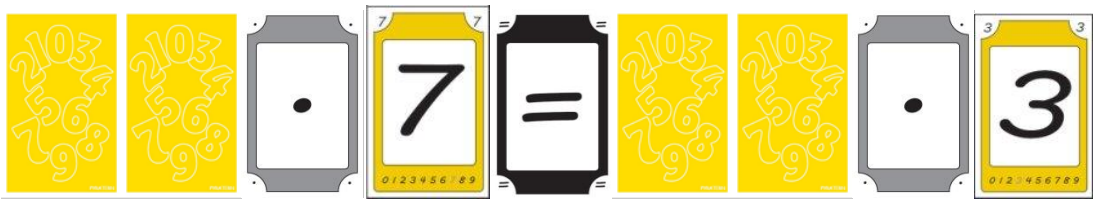

17.

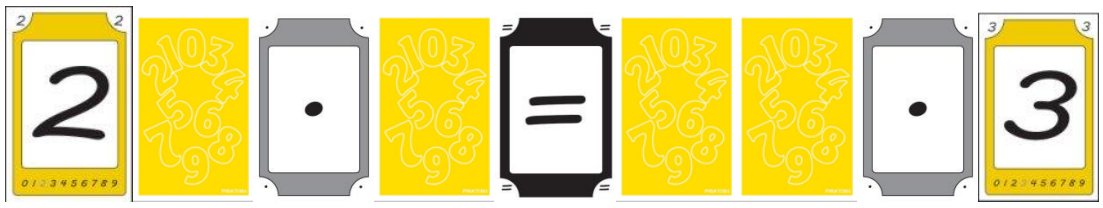

Er der en eller flere fælles løsninger mellem 16 og 17?

18.

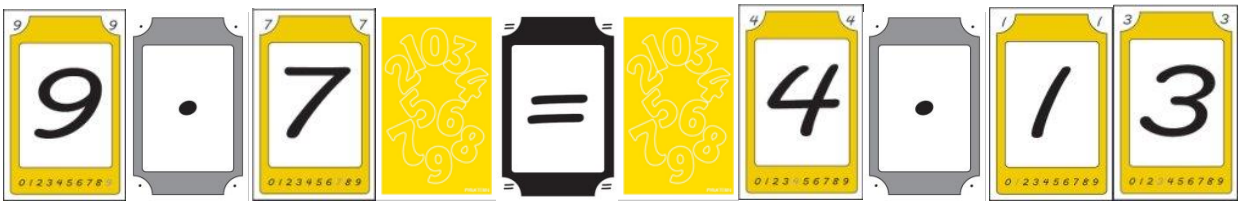

19.

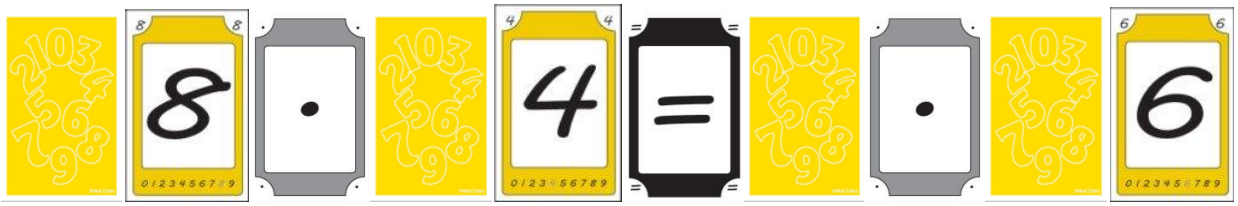

20.

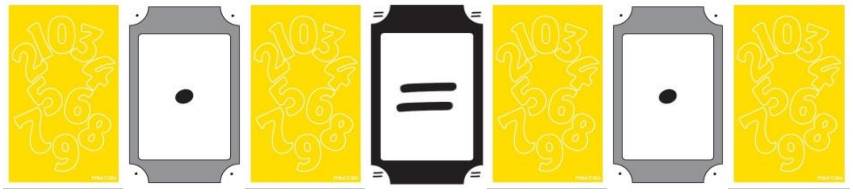

21.

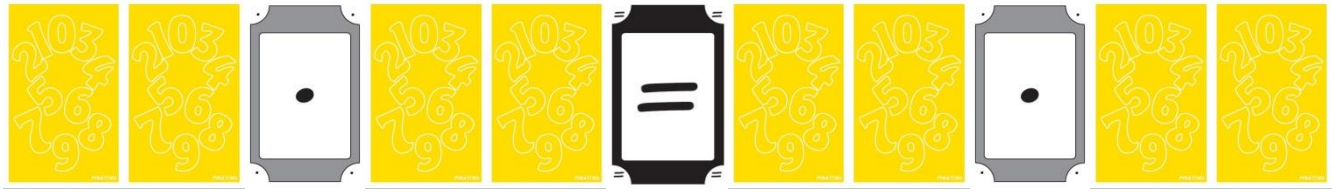

22.

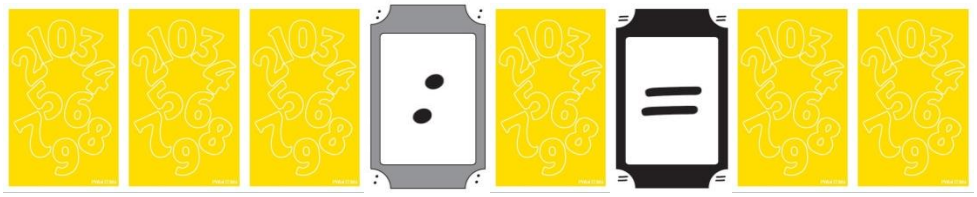

23.

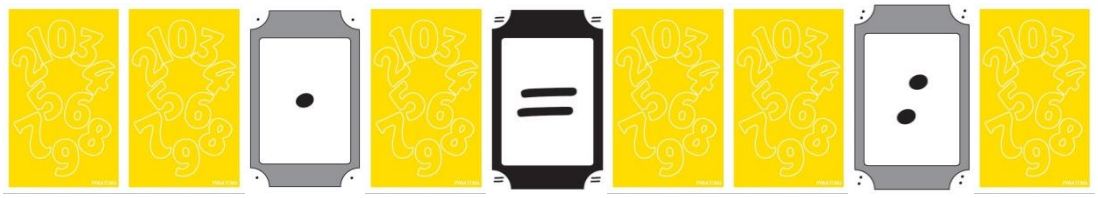